Défi mathématique des CM2 d'Argenteuil Sud

Mars

Range les aires suivantes de la plus petite à la plus grande

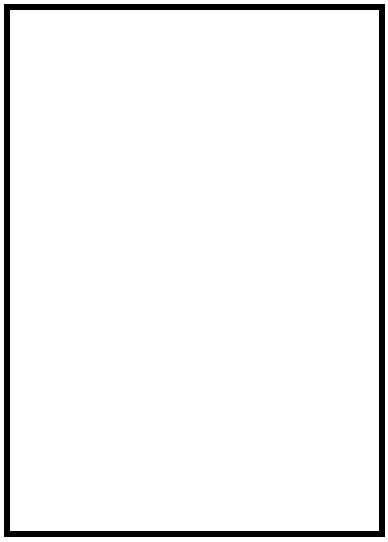

A

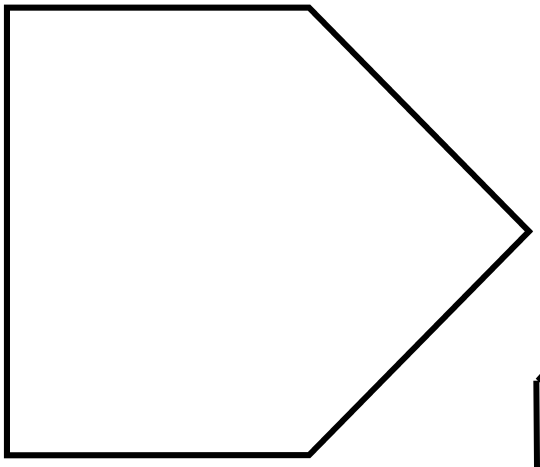

B

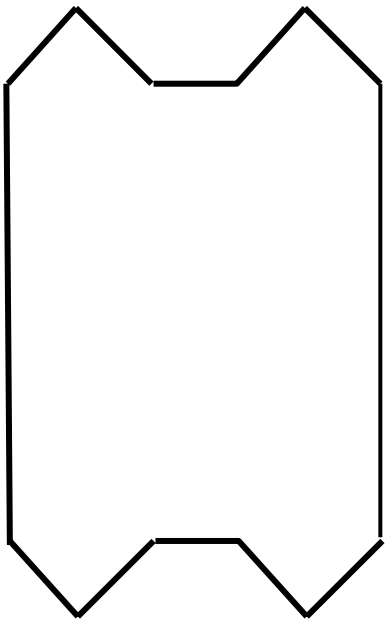

D

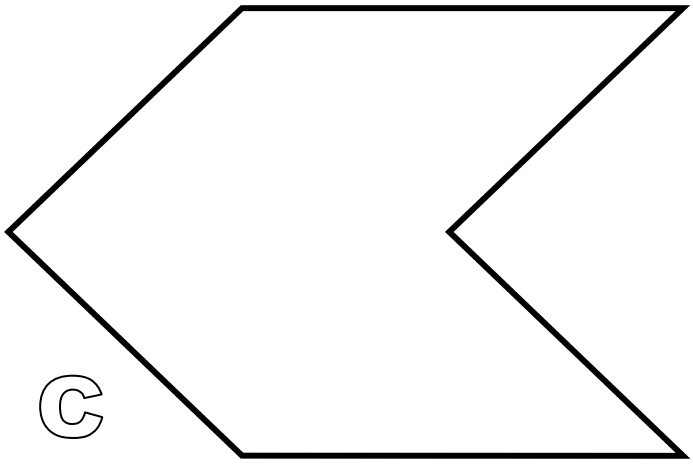

C

Défi mathématique des CM2 d'Argenteuil Sud

Mars

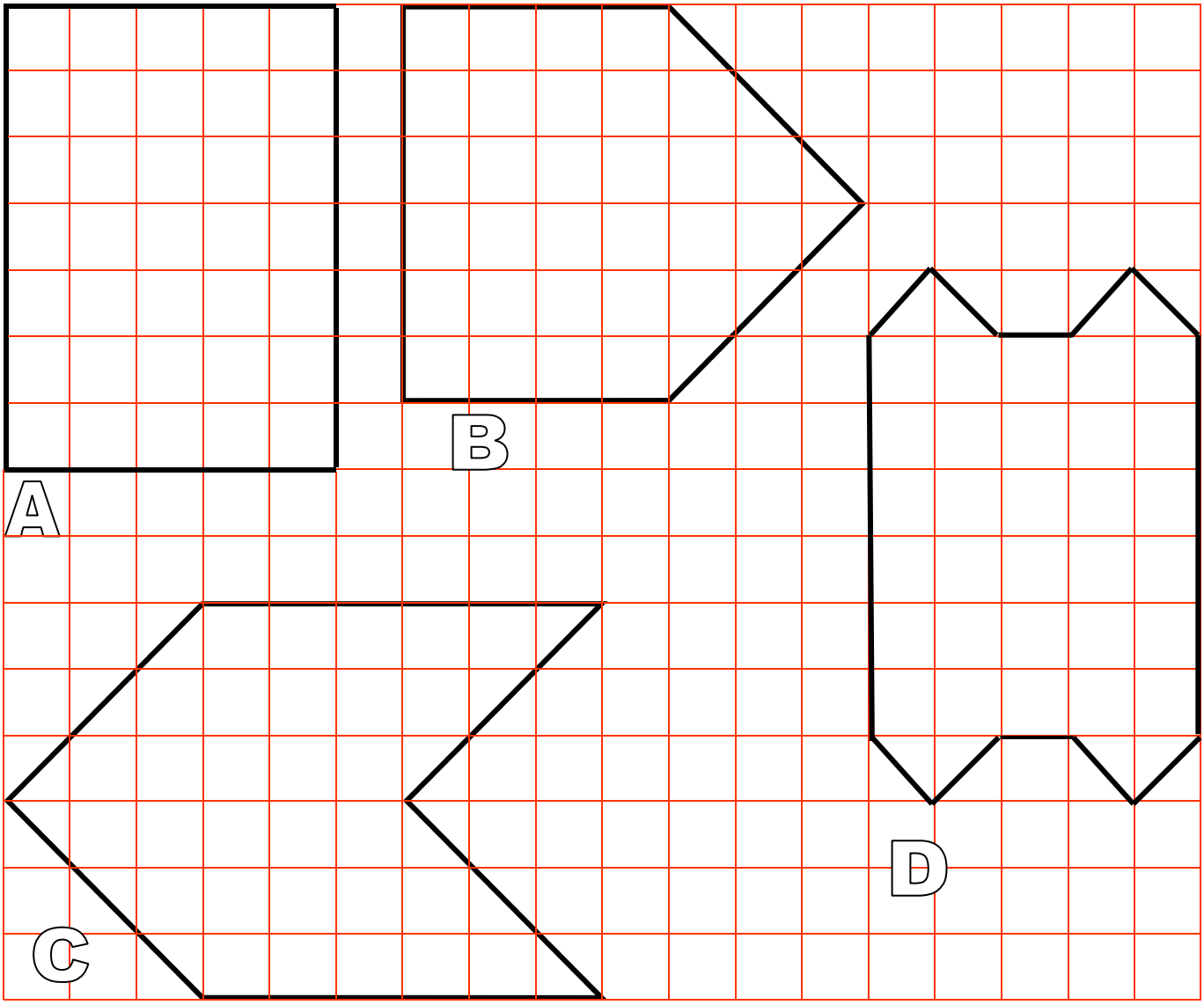

Document à fournir si le premier n'est pas adapté.

Range les aires suivantes de la plus petite à la plus grande.